اداره کل آموزش و پرورش استان اصفهان

معاونت آموزش متوسطه

اداره آموزش دوره اول متوسطه

شانزدهمین دوره مسابقات علمی دانش آموزان دوره اول متوسطه استان اصفهان

استفاده از ماشین حساب مجاز نمی‌باشد

آزمون نمره‌ی منفی دارد زمان : ۱۰۰ دقیقه

پایه هشتم

فروردین ۱۳۹۷

ردیف	نام درس	تعداد	از شماره	تا شماره	زمان پیشنهادی
۱	قرآن	۸	۱	۸	۸ دقیقه
۲	پیام‌های آسمان	۱۰	۹	۱۸	۱۰ دقیقه
۳	عربی	۱۰	۱۹	۲۸	۱۰ دقیقه
۴	ادبیات فارسی	۱۴	۲۹	۴۲	۱۴ دقیقه
۵	مطالعات‌اجتماعی	۱۰	۴۳	۵۲	۸ دقیقه
۶	ریاضی	۱۴	۵۳	۶۶	۲۰ دقیقه
۷	علوم تجربی	۱۴	۶۷	۸۰	۲۰ دقیقه
۸	زبان انگلیسی	۱۰	۸۱	۹۰	۱۰ دقیقه

www.DarsYad.ir
www.Darsyad.ir

قرآن

۱- کدام گزینه معادل قرآنی کلمه « نعمت فراوان» می باشد ؟

الف) نِعمَة ب) طَول

ج) رِزق د) فَضل

۲- ترجمه کلمات «اَنابوا ، ریاح ، یَعرُجُ ، خَبیر ، زَوج» به ترتیب در کدام گزینه آمده است؟

الف) بازگشتن- باد - داخل می‌کند - باخبر - گیاه

ب) توبه کردند- بادها-فرو می رود - دانا - گونه

ج) رویانید- وزش باد - نازل شد- خبر - همسر

د) بازگشتند- بادها - بالا می رود- آگاه - نوع

۳- ترکیب های قرآنی کدام گزینه با هم ارتباط مفهومی ندارند؟

الف) جَعَلناکَ خَلیفَةً فِی الاَرضِ ، شَریکٌ فِی المُلکِ

ب) اِنّا اَرسَلناکَ شاهِداً ، سِراجاً مُنیراً

ج) ءایاتُ الکِتابِ الحَکیمِ ، هُدَیً وَ رَحمَةً لِلمُحسِنینَ

د) یَستَمِعونَ القَولَ ، فَیَتَّبِعونَ اَحسَنَه

۴- در ترجمه کدام عبارت دو کلمه، نادرست معنی شده است؟

الف) بَشَّرناهُ بِاِسحاقَ نَبیّاً مِنَ الصّالِحینَ : بشارت دهیم او را به اسحاق، پیامبری از افراد شایسته(شایستگان)

ب) مالِیَ لااَعبُدُ الَّذی فَطَرَنی : چرا من عبادت نمی‌کردم کسی که پدید آورنده من است

ج) تَعالَی اللهُ عَمّا یُشرِکونَ : برتر است خدا از آنچه شریک قرار می دهند

د) وَ اتَّبِع ما یوحی اِلَیکَ مِن رَبِّکَ : و تبعیت کرد، آنچه وحی شد به سوی تو از پروردگارتان

۵- در کدام عبارت کلمه «هُم» به صورت «همان» معنی می شود؟

الف) هُم عَنِ الأخِرَةِ هُم غافلونَ ب) اُولئکَ هُم المُفلِحونَ

ج) اُولئکَ الَّذینَ هُدیٰهُمُ الله د) هُم بِالأخِرَةِ هُم یوقنونَ

۶- با توجه به آیه زیر دلیل نهی خداوند از « پیروی هوای نفس » چیست؟

«وَ لاتَتَّبِعِ الهَوی فَیُضِلَّکَ عَن سَبیلِ اللهِ»

الف) گمراهی از راه حق ب) نابودی و تباهی اعمال

ج) بی توجهی به ذکر خدا د) فراموشی روز جزا

۷- ترکیب قرآنی «کمَثَل العَنکَبوت» تشبیه چه کسانی است؟

الف) اِجتَنَبُوا الطّاغوتَ اَن یَعبُدوها

ب) اَلَّذینَ یُقیمونَ الصَّلوةَ

ج) اِتَّخَذوا مِن دونِ اللهِ اَولیاءَ

د) اِنَّه مِن عِبادِنَا المُؤمنینَ

www.DarsYad.ir

۸- در عبارات قرآنی زیر چند حرف از حروف مشخص شده ترجمه نمی‌شود؟

« اِنَّ فِی ذلکَ لَـأیَة // اَربَعَةً مِنَ الطَّیرِ // لِـیَکونَ لِلعالَمینِ // قَد اَفلَحَ المُؤمِنونَ »

الف) یک مورد ب) چهار مورد

ج) سه مورد د) دومورد

پیام‌های آسمانی

۹- کدام یک، از بهترین دعاها است؟

الف) «اَللّهُمَّ عَجِّل لِوَلِیِّکَ الفَرَجَ»

ب) «اَللّهُمَّ صَلِّ عَلی مُحمّدٍ وَ آلِ مُحمّدٍ»

ج) «رَبَّنا آتِنا فِی الدُّنیا حَسَنَةً»

د) «ربِّ اغفِر لی وَ لِوالِدَیَّ»

۱۰- با توجه به سخن معصومین(ع) همه گزینه‌های زیر از نتایج مال حرام هستند، به جز ..... ؟

الف) دعاها مستجاب نمی‌شود

ب) برکتی نخواهد داشت

ج) گناهان را پاک می کند

د) در جای نادرست از دست می رود.

۱۱- قرآن‌کریم در مقابل عقایدباطلی‌مانند «پول‌برای خرج‌کردن است» و «دارندگی‌و برازندگی» می‌فرماید :

الف) «قُل مَن حَرَّمَ زینَةَ اللهِ الَّتی أخرَجَ لِعِبادِه»

ب) «قالَ رَبِّ ارجِعونِ لَعَلّی أعمَلُ صالِحاً»

ج) «کُلوا وَ اشرَبوا ولا تُسرِفوا إنَّهُ لا یُحِبُّ الـمُسرِفینَ»

د) «یا أیُّهَا الَّذینَ آمَنوا ... لایَغتَب بَعضُکُم بَعضاً»

۱۲- عبارت های زیربه ترتیب، با کدام یک از گناهان زبان، ارتباط دارد ؟

« خوردن گوشت برادر مرده ، کلید همه ی زشتی ها ، حرام شدن بهشت بر انسان »

الف) غیبت ، دروغ ، ناسزا گویی

ب) غیبت ، دروغ ، غیبت

ج) غیبت ، ناسزا گویی ، دروغ

د) دروغ ، غیبت ، ناسزا گویی

۱۳- کدام یک از عبارت های زیر، صحیح نیست ؟

الف) کسی که ندای تفرقه بین شیعه و سنی سر می دهد ، مزدور دشمن است .

ب) اهل سنت، معتقدند که پیامبر(ص) برای خودش جانشینی تعیین نفرمود.

ج)شیعیان،معتقدند پیامبر(ص) با یادآوری‌شایستگی‌های‌حضرت‌علی(ع)، او را به‌عنوان‌جانشین‌خود، معرفی‌نمود.

د) قدرت‌های استعمارگر، در مرحله‌اول با تحریک‌مسلمانان، جنگ‌های‌داخلی را درمیان‌آنان به‌راه می‌اندازند.

www.DarsYad.ir

۱۴- چرا نوجوانان و جوانان، در مواجه شدن با مدها، تأثیر پذیری بیشتری دارند؟

الف) تنوع طلبی و نوگرایی
ب) زیبایی طلبی وحس شادابی
ج) تاثیر پذیری و تنوع طلبی
د) نوگرایی و احساسی بودن

۱۵- با توجه به روایت پیامبر (ص)، انجام ندادن کدام عمل، باعث می شود خداوند شیرینی ارتباط با خودش را در دل ما، ایجاد کند ؟

الف) غیبت
ب) تهمت
ج) نگاه به نامحرم
د) با ناز سخن گفتن

۱۶-کدام یک از اعمال زیر،در ماه مبارک رمضان، باعث می شود که خداوند گناهان گذشته انسان را بیامرزد ؟

الف) اخلاق نیک
ب) صلوات فرستادن
ج) قرائت قرآن
د) افطاری دادن

۱۷- با توجه به سخن حضرت علی (ع)، خاصیت تفکّر این است که انسان را به سوی ..... و ..... فرا می خواند.

الف) نیکی ، عمل
ب) بهشت ، نعمت ها
ج) اندیشه ، عاقبت اندیشی
د) خوبی ها ، سرانجام خوب

۱۸- متن زیر، توصیف چیست ؟

« علی در کنـار تلاش برای موفقیـت؛ این عمـل را انجام می‌دهد و به پروردگارمهربان اعتماد کرده و چه تکیه گاهی قوی‌تر و مطمئن‌تر از خداوند قادر و مهربان؟ او در زندگی هیچ اضـطراب و غمی نخواهد داشت و چه بسا، انسان جز با آن عمل، نمی‌تواند به جایگاه والایی نزد خداوند، برسد.»

الف) گذشت
ب) دعا
ج) روزه
د) تقوا

عربی

۱۹- در کدام گزینه ترجمه‌ی همه‌ی واژه ها درست است؟

الف) غَداء: شام/ فُرْشاة: مسواک/ کُنْتُ: بودم
ب) مَسْموح: مُجاز/ حافِلَة: کاروان/ جیران: همسایگان
ج) عاشَ: زندگی کرد/ کَأَنَّ: بود/ عُصْفور: گنجشک
د) مائِدَة: سفره/ مَعْجون: خمیر/ جَلَبَ: آورد

۲۰- درکدام گزینه واژه های متضاد به کار رفته است؟

الف) لَکَ، عَلَیْکَ
ب) کُنوز، ذَهَب
ج) عَداوَة، صَدیق
د) مَساء، لَیْل

www.DarsYad.ir

۲۱- ترجمه‌ی کدام جمله درست است؟

الف) أَنْتَ قَبِلْتَ كَلامَ والِدِكَ : تو سخن مادرت را پذیرفتی.

ب) عَلَيْنا بِاحْتِرامِ كُلِّ الْمِهَنِ : شما باید به همه‌ی مشاغل احترام بگذارید.

ج) اَلَّذينَ يَجْعَلونَ مَعَ اللهِ إِلٰهاً آخَرَ... : کسانی که با خدا معبود دیگری قرار می‌دهند . . . .

د) بَقِيَ فِي الْمَدرَسَةِ مُدَّةَ أُسبوعَيْنِ وَحيداً : وحید دو هفته در مدرسه ماند.

۲۲- کدام گزینه درست است؟

الف) يَكْتُبُ الطَّبيبُ فِي الْوَصْفَةِ ← اَلْمُسْتَوصَف

ب) فَصلُ اَلْأَزْهارِ الْجَميلَةِ ← اَلْخَريف

ج) مَجْموعَةٌ مِنَ الْمُدُنِ ← اَلبِلاد

د) اَلْجَنَّةُ تَحْتَ أَقْدامِهِنَّ ← اَلنِّساء

۲۳- کدام گزینه با بیت زیر ارتباط معنایی ندارد؟

«چه گویم که ناگفتنم بهتر است زبان در دهان پاسبان سر است»

الف) خَيْرُ الْأُمورِ أَوْسَطُها. ب) بَلاءُ الْإِنْسانِ فِي لِسانِهِ.

ج) سُكوتُ اللِّسانِ سَلامَةُ الْإِنْسانِ. د) رُبَّ كَلامٍ جَوابُهُ السُّكوتُ.

۲۴- کدام گزینه برای جای خالی عبارت مقابل نامناسب است؟ «..... تَطْبُخانِ طَعاماً لَذيذاً.»

الف) أَنْتُما ب) هُما

ج) أَيَّتُها الْبِنْتانِ د) نَحْنُ

۲۵- در کدام گزینه تمامی واژه ها با یکدیگر ارتباط مفهومی دارند؟

الف) مِهْنَة، حَدّاد، دَوَران ب) فَرَس، غُراب، سائِق

ج) ساحَة، شارِع، طَريق د) عُشّ، فِراخ، مِنْشَفَة

۲۶- در کدام گزینه توضیح داخل پرانتز با تمامی عبارات، تناسب دارد؟

الف) عَلَيْنا بِالْفِرارِ- عَلَيَّ بِالتَّفَكُّرِ- عَلَيْكُمْ بِالْمُهاجَرَةِ (عَلَی به معنی باید)

ب) لِأُمّي خاتَمٌ ذَهَبيٌّ- لِلّهِ الْأَسماءُ الحُسنىٰ- لِشِراءِ الطَّعامِ (معنی مالکیت)

ج) نَفْسِ الْمَكانِ- نَفْسِ الْجَوابِ- قالَتْ فِي نَفْسِها (نَفْس به معنای همان)

د) اَلْأَحَد- أَمْسِ- اَلسَّبْت (هر سه مورد نام روزهای هفته)

۲۷- فعل در کدام گزینه درست به کار رفته است؟

الف) أَنَا أَذْهَبُ أَمْسِ وَ أَنْتَ تَذْهَبُ غَداً.

ب) هُمْ تَكْتُبونَ واجِباتِهِم فِي الْبَيْتِ.

ج) تَعْمَلينَ هاتانِ الْفَلّاحَتانِ فِي الْمَزرَعَةِ.

د) يَخْرُجُ اللّاعِبانِ مِنْ ساحَةِ الْمُسابَقَةِ.

www.DarsYad.ir

۲۸- برای پرسش از مفهوم آیه‌ی زیر همه‌ی کلمات مناسب است به جز . . . .

«إِنِّي رَأَيْتُ أَحَدَ عَشَرَ كَوْكَباً وَالشَّمْسَ وَالْقَمَرَ رَأَيْتُهُمْ لِي ساجِدينَ.»

الف) مَنْ ب) لِماذا ج) كَمْ د) ماذا

ادبیات فارسی

۲۹- مترادف همهٔ واژه ها در ابیات آمده است . به جز ....

*** به حلاوت بخورم زهر که شاهد ساقی است / به ارادت بکشم دردکه درمان هم از اوست**

*** چون این دو شوند از تو خرسند / خرسند شود زتو خداوند**

*** ای نام نکوی تو سردفتر دیوان ها / وی طلعت روی تو زینت ده عنوان ها**

*** خارکش پیری با دلق درشت / پشته ای خار همی برد به پشت**

الف) قانع ب) شادابی ج) میل د) انبوه

۳۰- کدام گزینه از دیدگاه املای کلمات، صحیح است؟

الف) کریم خطابخش پوزش پزیر ب) تایری چو تو درخاکدان غم

ج) ای وطن ای دل مرا مأوا د) پس ای محمّد سعود کن.

۳۱- هم خانواده ها در کدام گزینه ناهماهنگ است؟

الف) عیان ، معیّن ، تعیین ب) دعوی ، ادّعا، مدّعی

ج) عزّت ، عزیز ، عزّ د) شفیع ، شفاعت، شفا

۳۲- اطلاعات داده شده در کدام گزینه کاملاً صحیح است ؟

الف) بوستان و گلستان ، مثنوی معنوی و شاهنامه فردوسی از نمونه های ادبیات تعلیمی هستند.

ب) بوستان وگلستان ، مثنوی معنوی و شاهنامه از بهترین نمونه های مثنوی فارسی هستند.

ج) برای بررسی و درک بهتر یک اثر ادبی، باید به ساختار و محتوای آن توجه کنیم.

د) ردیف در شعر در افزایش موسیقی شعر و کامل کردن معنای هربیت نقش مهمی ندارد.

۳۳- کدام گزینه از نظر نگارشی صحیح است؟

الف) کتاب خواندن، یکی از عوامل نگارش خوب است.

ب) کتاب هایی که در مدرسه معرفی شد را دیدم.

ج) موضوع بحث دیروز را زباناً به ایشان اطلاع دادم.

د) انسان باید از اخلاق های ناپسند دوری کند.

۳۴- با توجه به عبارت های زیر، کلمات کدام گزینه همگی هسته گروه اسمی هستند؟

« قرار بود هر روز چهارکلمه یاد بگیرد ولی چون حافظهٔ خوبی داشت سی و دو حرف را ظرف سه روز یاد گرفت. سه ماه بعد موفّق شد اولین نامه را با دست خودش برای بی بی بنویسد. »

الف) کلمه ، خوبی، موفّق ب) روز، حافظه ، خودش

ج) حرف ، بی بی ، نامه د) یاد ، ظرف ، ماه

www.DarsYad.ir

۳۵- شمار وابسته ها در کدام گزینه کمتر است؟

الف) تشنه لب کشته شود درلب شط از چه گناه / آنکه سیراب کند درلب کوثر تشنه

ب) آدمی را چو هفت مهر به دل / نبود کم شمار از اهریمن

ج) چو ایران نباشد تن من مباد / بدین بوم و بر زنده یک تن مباد

د) شرف مرد به جود است و کرامت به سجود / هرکه این هردو ندارد عدمش به ز وجود

۳۶- در کدام گزینه گروه اسمی مطابق الگوی « صفت + اسم + اسم » آمده است؟

الف) مراسم اهدای جوایز در نخستین روز سال برپا شد.

ب) تمام دوستان خوبم در این جشن حضور داشتند.

ج) این اولین مراسم رسمی در مدرسه ما بود.

د) چند ادیب مشهور هم دعوت شده بودند.

۳۷- در کدام گزینه همهٔ نقش های دستوری « نهاد ، مفعول ، متمم ، مضاف الیه »دیده نمی شود ؟

الف) شیخ را به پیش او بردند. فرمود: تویی شیخ بغداد که مردم را ارشاد می کنی؟

ب) خویشتن را خوار مدار .زیرا در این روزگار چشم و چراغ ایرانی و در جهان گرامی ترینی.

ج) این همه دولت که مرا هست همه از امیراست .ما ابتدای خویش فراموش نکرده ایم.

د) ندایی به او گفت:ای دوست نام من خوشبو کردی ما نیز نام تو معطر گردانیم.

۳۸- کدام گزینه دربارهٔ بیت «ده روزه مهرگردون افسانه است و افسون/ نیکی به جای یاران فرصت شمار یارا» درست است ؟

الف) آرایه های تشبیه ، جناس، تضاد ، تکرار در بیت دیده می شود.

ب) یک صفت شمارشی و دو واژهٔ جمع در این بیت وجود دارد.

ج) پیام شعر، کوتاهی عمر، نیکی به دوستان و غنیمت شمردن فرصت‌ها است.

د) بیت از سه جمله تشکیل شده و یک ترکیب وصفی درآن هست.

۳۹- مفهوم« نوازنده » در کدام گزینه با بقیه متفاوت است؟

الف) کای فرازندهٔ این چرخ بلند / وی نوازندهٔ دل های نژند

ب) چنگ ز من، پرده ز من، ره ز من / کیست نوازنده در این انجمن؟

ج) ای به صد لطف ،کارسازنده / بنده را از کرم، نوازنده

د) بی‌طمعیم از همه سازنده‌ای / جز تو نداریم نوازنده‌ای

۴۰- مفهوم بیت های داده شده در کدام گزینه به درستی آمده است ؟

الف) سرو چمان من چرا میل چمن نمی کند/ همدم گل نمی شود یاد سمن نمی کند (افتادگی و تواضع یار)

ب) ماه روشنی‌اش را در سراسر آسمان می‌پراکند و لکّه‌های سیاهش را برای خود نگه‌می‌دارد.(عزّت و سربلندی)

ج) شد چنان از تف دل کام سخنور تشنه / که ردیف سخنش آمده یک سر تشنه (عطش به خاطر گرما)

د) پیرگفتا که چه عزّت زین به / که نی ام بر در تو بالین نه (حس خوب بی نیازی از مردم)

www.DarsYad.ir

۴۱- پیام و مفهوم کدام گزینه از بقیه دورتر است؟

الف) آن که حبّ وطن نداشت به دل / مرده زان خوبتر به باورمن

ب) ز پوچ جهان هیچ اگر دوست دارم / تو را ای کهن بوم و بر دوست دارم

ج) بِه که در فکر وطن باشیم و فکر کار او / پیش از آن کز دستها بیرون رود کار وطن

د) هم‌چنین حب الوطن باشد درست / تو وطن بشناس ای خواجه نخست

۴۲- همهٔ بیت های زیر با هم نزدیکی مفهومی دارند به جز گزینهٔ...

الف) یکی را به سر برنهد تاج بخت / یکی را به خاک اندرآرد زتخت

ب) آن را که کردگار کرد عزیز / نتواند زمانه خوار کند

ج) کلاه سعادت یکی بر سرش / گلیم شقاوت یکی در برش

د) هر کسی را سیرتی بنهاده ام/ هر کسی را اصطلاحی داده ام

مطالعات اجتماعی

۴۳- پیامبر(ص) برای انجام چه اموری اقدام به ساخت مسجد نمودند؟

الف) سیاسی، نظامی، اقتصادی ب) نظامی، عبادی، فرهنگی

ج) سیاسی، علمی، اجتماعی د) سیاسی،عبادی، نظامی

۴۴- تبعید ومجازات جمعی از صحابه نزدیک پیامبر(ص)، و فتح سوریه و مصر، به ترتیب از اقدامات کدام خلیفه می‌باشد؟

الف) ابوبکر- عمر ب) عثمان- عمر ج) عمر- عثمان د) معاویه- ابوبکر

۴۵- پروفسور موسیوند، سازنده کوچکترین قلب مصنوعی جهان ، به دانشجویان ژاپنی‌اش از طریق دورسخنی، نحوهٔ عمل جراحی شخصی که از بیماری قلبی رنج می‌برد را تعلیم داد؛ این عمل سرانجام با موفقیت انجام شد؛ ایشان در انجام این کار از کدام یک از کاربردهای فناوری اطلاعات و ارتباطات استفاده نمودند؟

الف) فعالیت علمی ب) بهره‌گیری از خدمات دولت الکترونیک

ج) نظارت د) آموزش

۴۶- در متن زیر کدام واژه‌ها و اشخاص به صورت نادرست و اشتباه به کار رفته‌اند؟

«اهورا، دانش‌آموز پایه هشتم، با مطالعهٔ تاریخ مغول، به نتایج زیر دست یافت: مغولان که در ابتدا وحشیانه و به دور از فرهنگ و با شمشیر بر ایران پیروز شده بودند؛ در اواخر تحت تأثیر فرهنگ ایرانی- اسلامی قرار گرفته و بناهای باشکوهی ساختند؛ به طوری که در دوران تیموریان یکی از بزرگترین شاهکارهای معماری دنیای اسلام، گنبد سلطانیه، ساخته شد. همسر شاهرخ مسجد گوهرشاد را بنا نهاد و هلاکوخان به دلیل علاقه به هنر پس از فتح هر شهر، هنرمندان و صنعتگران را به پایتخت خود می‌برد و غازان خان به تشویق خواجه نصیرالدین طوسی، رصدخانه مراغه را ساخت و به سفارش بایسنقر میرزا، یکی از نفیس‌ترین نسخه‌های کهن شاهنامه تذهیب شد.»

الف) تیموریان- خواجه نصیرالدین طوسی- غازان خان ب) غازان خان- بایسنقر- گنبد سلطانیه

ج) هلاکوخان- تیموریان- مسجد گوهرشاد د) تیموریان- هلاکوخان- غازان خان

www.DarsYad.ir

۴۷- در عصر ارتباطات زندگی می‌کنیم. آراد از طریق شبکه‌های اجتماعی با یک خارجی به نام احمد آشنا می‌شود. او ناحیه محل زندگی خود را اینگونه توصیف می‌نماید: « منطقه محل زندگی من تنها چین خوردگی مهم آفریقا را در خود جای داده است. اکثر مردم سرزمین من مسلمان هستند. راستی در تعطیلات تابستان، گاهی از طریق تنگه جبل‌الطارق به جنوب اروپا، به ویژه کشور اسپانیا مسافرت می‌کنم». منطقه‌ای که احمد زندگی می‌کند؛ کدام بخش آفریقا محسوب می‌شود؟

الف) شمال شرقی
ب) شرق
ج) جنوب
د) شمال غربی

۴۸- علت وجود کوه‌های آتشفشانی در شرق و جنوب شرق آسیا چیست؟

الف) جوان بودن ناهمواری‌ها
ب) پیر بودن ناهمواری‌ها
ج) فعالیت‌های هسته‌ای و اتمی زیاد توسط کشورهای منطقه
د) قرار داشتن در معرض بلایای طبیعی مانند زلزله و سونامی

۴۹- همهٔ گزینه‌ها در ارتباط با دلتا صحیح می‌باشد به جز .....

الف) مناسب بودن برای کشاورزی
ب) جای دادن جمعیت انبوه در خود
ج) به‌وجود آمدن در مسیر رود
د) قرار داشتن در معرض خطرات طبیعی

۵۰- کشورهای عضو پیمان اکو در چه زمینه‌هایی با یکدیگر همکاری می‌کنند؟

الف) اقتصادی- نظامی
ب) سیاسی- اجتماعی
ج) فرهنگی- اجتماعی
د) اقتصادی- فرهنگی

۵۱- اگر فاصلهٔ شهر A تا شهر B روی نقشه‌ای ۵ سانتی متر باشد؛ در صورتیکه مقیاس نقشه $\frac{۱}{۱۰۰۰۰۰}$ باشد؛ فاصلهٔ این دو نقطه روی زمین چقدر است؟

الف) ۵ کیلومتر
ب) ۵۰۰ متر
ج) ۲ کیلومتر
د) ۲۰۰ متر

۵۲- ترکیب کدام گزینه صحیح نمی‌باشد؟

الف) آب و هوای قطبی ← ایسلند
ب) معتدل اقیانوسی ← ایرلند
ج) بری ← آلمان
د) مدیترانه‌ای ← ایتالیا

ریاضی

۵۳- A وB دو عدد گویا بین ۰ و ۱- هستند ، کدام گزینه درست است ؟

الف) $۱<AB<۲$
ب) $۰<AB<۱$
ج) $AB>۱$
د) $-۱<AB<۰$

www.DarsYad.ir

۵۴-

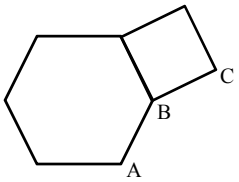

در شکل روبه رو یک ۶ ضلعی منتظم و یک مربع می‌بینید AB و BC دو ضلع مجاور از یک n ضلعی منتظم هستند. n کدام است ؟

الف) ۱۰ ب) ۱۲

ج) ۱۴ د) ۸

۵۵-

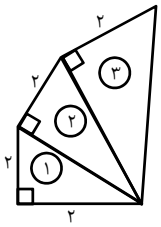

در شکل روبرو اندازه وتر دهمین مثلث چقدر است؟

الف) $\sqrt{۲۲}$

ب) $\sqrt{۴۰}$

ج) $۴\sqrt{۱۰}$

د) $۲\sqrt{۱۱}$

۵۶- $\vec{a}$ و $\vec{b}$ دو بردار هم اندازه اند ولی هم راستا نیستند. اگر ابتدای هر دو بردار مشترک باشد، کدام گزینه همواره درست است ؟

الف) $(\vec{a}+\vec{b})$ بر $\vec{a}$ عمود است . ب) $(\vec{a}+\vec{b})$ نیم ساز زاویه بین $\vec{a}$ و $\vec{b}$ است .

ج) $(\vec{a}+\vec{b})$ با $\vec{a}$ هم اندازه است . د) $(\vec{a}+\vec{b})$ از $\vec{a}$ کوچک تر است .

۵۷- مجموع ۵ عدد صحیح متوالی برابر شده با مجموع سه عدد صحیح متوالی بعدی، کوچک ترین این اعداد صحیح چند است ؟

الف) صفر ب) ۱+

ج) ۲+ د) ٤+

۵۸- مقدار کدام عدد با بقیه متفاوت است ؟

الف) $۲۷^{۱۲}$ ب) $۸۱^{۹}$

ج) $۹^{۱۸}$ د) $۲۴۳^{۶}$

۵۹-حاصل عبارت $-(a-b)^{۲}$ برابر است با :

الف) $-(b-a)^{۲}$ ب) $b^{۲}-۲ab-a^{۲}$

ج) $a^{۲}-b^{۲}-۲ab$ د) $-a^{۲}-۲ab-b^{۲}$

۶۰-

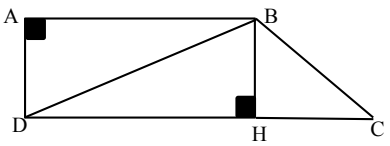

در ذوزنقه ABCD کدام رابطه درست است ؟

الف) $\overset{\Delta}{ABD} \cong \overset{\Delta}{BDC}$

ب) $\overset{\Delta}{ABD} \cong \overset{\Delta}{BDH}$

ج) $\overset{\Delta}{BHC} \cong \overset{\Delta}{BDH}$

د) $\overset{\Delta}{BDH} \cong \overset{\Delta}{DBC}$

www.DarsYad.ir

۶۱- با توجه به جدول، میانگین داده‌ها تا یک رقم اعشار کدام است؟

فراوانی	مرکز دسته
۵	X
۲	۴
۱۰	۶
۵	$۱۰-X$

الف) ۴/۸

ب) ۳/۱

ج) ۵/۳

د) ۳/۵

۶۲- اگر نقطه $A=\begin{bmatrix}۳\\-۵\end{bmatrix}$ ابتدا با بردار $\vec{b}=-۳\vec{i}$ و در ادامه با بردار $\vec{c}=\vec{j}$ انتقال پیدا کند تا نقطه A' بدست آید آنگاه نقطه A':

الف) روی محور طول قرار دارد .

ب) روی محور عرض قرار دارد .

ج) در ناحیه سوم قرار دارد .

د) در ناحیه دوم قرار دارد .

۶۳- کدام تساوی زیر همواره درست است ؟

الف) $-۳\sqrt{۵}=\sqrt{۴۵}$

ب) $\sqrt{a+b}=\sqrt{a}+\sqrt{b}$

ج) $\sqrt{۳}+\sqrt{۳}=\sqrt{۱۲}$

د) $\sqrt{۵^۲+۳^۲}=۵+۳=۸$

۶۴- در الگوریتم غربال برای تعیین اعداد اول کمتر از ۱۰۰۰ آخرین عددی که خط می‌خورد کدام است ؟

الف) ۹۶۱

ب) ۹۹۷

ج) ۹۹۹

د) ۸۴۱

۶۵- ساده شده عبارت $\dfrac{a(x+y)-b(x+y)}{(b-a)(x+y)}$ کدام گزینه است ؟

الف) ۱

ب) ۱-

ج) $b-a$

د) $a(x+y)$

۶۶- حاصل عبارت زیر کدام است ؟

$$\left[\sqrt{\frac{۷۵}{۴۸}}\times\left(\frac{۱۰}{۸}\right)^{۱۰}\right]\div(۱/۲۵)^{۷}=?$$

الف) $(۰/۸)^{۴}$

ب) $(۱/۲۵)^{۱۸}$

ج) $\left(\frac{۵}{۴}\right)^{۴}$

د) $\left(\frac{۴}{۵}\right)^{۱۸}$

علوم تجربی

۶۷-

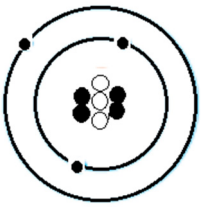

مدل اتمی زیر، یک اتم خنثی را نشان می دهد، مجموع ذرات بدون بار هسته اتم کدام گزینه است؟

الف) ٤

ب) ٧

ج) ٣

د) ٦

www.DarsYad.ir

۶۸- کدام گزینه، ویژگی‌های یک کانی را به طور کامل تر بیان می کند؟

الف) ماده ای طبیعی ،ناخالص ، متبلور و مصنوعی

ب) ماده ای خالص ، مایع ، متبلور وطبیعی

ج) ماده ای طبیعی ،جامد ، متبلور ،با ترکیب شیمیایی نسبتاً ثابت

د) ماده ای طبیعی ،خالص ، مایع باترکیب شیمیایی نسبتاً ثابت

۶۹- هورمون کدام غده از بدن بر روی غضروف انتهایی یک استخوان دراز، اثر می گذارد؟

الف) تیروئید ب) پانکراس

ج) غدد جنسی د) هیپوفیز

۷۰- هنگام سوخت گیری اتومبیل با بنزین ، توصیه می شود از جواب دادن به گوشی همراه اکیداً خودداری شود.کدام گزینه دلیل مناسب تری برای این کار است؟

الف) صحبت با گوشی همراه باعث عدم دقت در سوخت گیری می شود و بنزین هدر می رود.

ب) روشن کردن و صحبت کردن با گوشی، باعث انفجار بخار بنزین می شود

ج) امواج خارج شده از گوشی همراه ،باعث تجزیه بخار بنزین ومسموم شدن شخص می شود.

د) هنگام پاسخ دادن به گوشی ، باطری گوشی منفجر شده و باعث آتش سوزی می شود.

۷۱- کدام یک از سنگ های زیر ساختاری ریز بلوردارد و در اثر انجماد ماگما بوجود آمده است؟

الف) گرانیت ب) ریولیت

ج) مرمر د) آزبست

۷۲- اگر اختلاف پتانسیل هر یک از باطری ها ۰/۶ ولت باشد در کدام گزینه مقدار شدت جریان اندازه گیری شده توسط آمپرسنج، با توجه به مقاومت مدار ، درست بیان شده است ؟

الف)
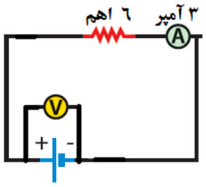

ب)
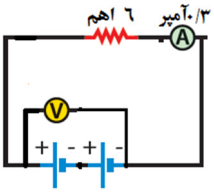

ج)
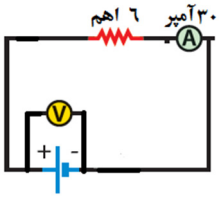

د)
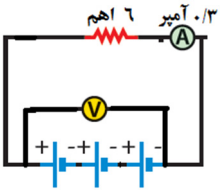

۷۳- بخشی از شبکیه چشم به نام لکه زرد بیشترین سلول های مخروطی را دارد، این بخش بیشتر به کدام مورد زیر حساس تر است؟

الف) جسم سیاه ب) ستاره سفید پر نور

ج) گلهای قرمز رنگ د) نورماه در شب

www.DarsYad.ir

۷۴- کدام یک از سنگ های زیر در محیط های پر فشار و بسیار داغ تشکیل می شود؟

الف) هالیت ب) ریولیت

ج) مرمر د) ژیپس

۷۵- دو سلول که هر کدام دارای ۸ عدد دنا (DNA) هستند ، در اثر تقسیم کاستمان (میوز)به ترتیب از راست به چپ چند سلول و هر سلول با چه تعداد دنا تولید می شود؟

الف) ۲ – ۸ ب) ۸ – ۸

ج) ٤– ٤ د) ۸ – ٤

۷۶- اگر یک سیم پیچ با هسته آهنی را به یک منبع الکتریکی متصل کنیم. کدام گزینه می تواند برای افزایش نیروی مغناطیسی حاصل از این سیم پیچ ، مناسب تر باشد؟

الف) جهت پیچش سیم را تغییر دهیم .

ب) اختلاف پتانسیل منبع را بیشتر کنیم.

ج) هسته آهنی را از سیم پیچ خارج کنیم.

د) جهت جریان الکتریکی را تغییر دهیم .

۷۷- کدام یک از عوامل زیر باعث تشکیل غار آهکی کتله خور استان زنجان شده است ؟

الف) وجود یخچالهای طبیعی در آن منطقه

ب) جریانهای شدید آب یک رودخانه

ج) هوازدگی شیمیایی سنگ ها

د) هوازدگی فیزیکی و یخ بستن آب

۷۸-

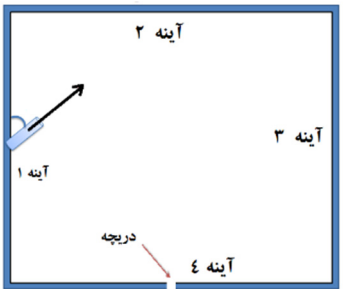

در یک اتاق مکعب مستطیل شکل که در چهار وجه جانبی آن آینه تخت قرار دارد، اگر یک چراغ لیزر را در وسط آینه اول با زاویه ۶۰ درجه قرار دهیم. پرتو لیزر با چه زاویه تابشی به آینه ۲ بتابد تا نور لیزر پس از بازتاب از آینه دو و سه از دریچه وسط آینه چهارم خارج شود؟

الف) ۳۰ درجه

ب) ٤٥ درجه

ج) ٦٠ درجه

د) ۹۰ درجه

۷۹- کدام یک از جملات زیر صحیح است ؟

الف) آینه کاوی که انحنای بیشتری دارد ، شعاع آن کمتر و فاصله کانونی آن بیشتر است .

ب) اگر پرتوهای همگرا به یک آینه کوژ برخورد کند، همیشه به صورت واگرا بازتاب می شود.

ج) افراد بیشتری پدیده کسوف (خورشید گرفتگی) را نسبت به پدیده ماه گرفتگی می بینند .

د) باریکه نور می تواند شامل پرتوهای موازی، واگرا و همگرا باشدکه در یک جهت تابیده می شود.

www.DarsYad.ir

۸۰- در هنگام تشکیل سنگ آذرین درونی کدام یک از فرآیندهای زیر رخ می دهد؟

الف) ذوب شدن ب) دگرگون شدن

ج) متبلور شدن د) رسوب شدن

زبان انگلیسی

81-

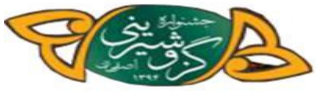

به نظر شما کدام گزینه مکالمه زیر را کامل می‌کند؟

Mina: What is the …… of Isfahan?
Sima: It is Gaz.

a) population b) souvenir
c) location d) martyr

82-

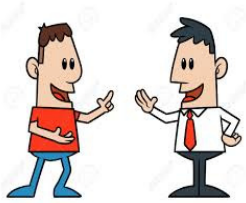

بچه ها ،گفتگوی سام و علی با کدام گزینه کامل می‌شود؟

Ali: Are you from England?
Sam: Yes, I'm ……. .

a) European b) French
c) American d) Iranian

83-

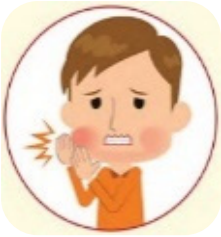

عزیزانم با انتخاب گزینه مناسب، گفتگوی بین اشکان و سهیل را کامل کنید.

Ashkan: What's …….?
Soheil: I have……. .

a) problem- toothache
b) matter- toothache
c) wrong- mumps
d) problem- mumps

84-بچه ها،کدام یک از پرسش و پاسخ های بین زهرا و شیما اشتباه است ؟

a) **Zahra:** what do you do in your free time? **Shima:** I play tennis.
b) **Zahra:** I have a headache. **Shima:** See a doctor.
c) **Zahra:** What's it like? **Shima:** I like it a lot.
d) **Zahra:** What's it famous for? **Shima:** Great mosques.

85-

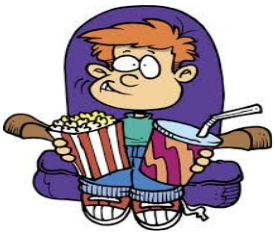

به نظر شما کدام گزینه مکالمه زیر را کامل می کند ؟

Ali: What's your…….?
Mahdi: I go to the movies.

a) ability b) nationality
c) free time d) hobby

www.DarsYad.ir

86-

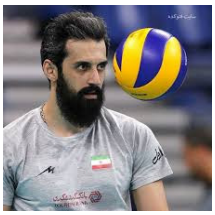

بچه ها با انتخاب گزینه مناسب متن زیر را که درباره سعید معروف کاپیتان تیم والیبال ایران است را کامل کنید.

I like playing volleyball. I'm good at . . . . . photos.

I go mountain . . . . . on weekends. I watch TV in my . . . . . .

a) drawing- searching- hobby
b) taking- climbing- free time
c) painting- swimming- hobby
d) playing- climbing- free time

رضا در متن زیر زادگاهش را برای همکلاسی هایش توصیف کرده است متن زیر را با دقت بخوانید و به رضا کمک کنید تا به سوالهای معلم زبانش پاسخ مناسب دهد.

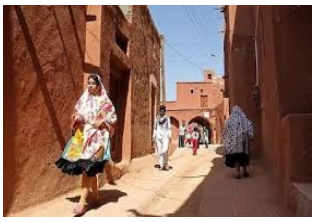

Hello, my name is Reza. I am originally from Abyaneh, a small village near Kashan and Natanz . In winter there is a lot of rain and snow. But it is warm in spring, and sunny and hot in summer. We enjoy the clean air. Every year many tourists visit there. Abyaneh is famous for its beautiful old buildings. People are relaxed in my village.
Now I live in Isfahan. There are a lot of facilities such as universities, libraries, museums, airports, sport centers, etc. But there are some problems, too. Heavy traffic, pollution and noise are some examples.

87. Teacher: where do you live, Reza?
Reza: I live in …….. .
a) Abyaneh b) kashan
c) Natanz d) Isfahan

88. Teacher: What is Abyaneh famous for?
Reza: It's famous for its ……. .
a) clean air b) old buildings
c) nice rivers d) a lot of facilities

89. Teacher: What is the weather like in spring?
Reza: …… .
a) windy-cloudy b) warm
c) sunny- hot d) rainy- snowy

www.DarsYad.ir

90. Teacher: Which one is not a problem in Isfahan?

Reza: ……. .

a) Airport
b) Noise
c) Pollution
d) Heavy traffic

*دانش آموز عزیز!

شماره‌ی‌داوطلبی و رمز کارنامه‌ی‌خود را از روی‌پاسخنامه ببینید و در جدول‌روبه‌رو یادداشت کنید!

شما می‌توانید با داشتن این دو کد، و مراجعه به سامانه‌ی اینترنتی **www.natije.ir** نتیجه‌ی آزمون خود را مشاهده کنید! همچنین دریافت دفترچه سوالات و کلید آزمون از امشب بر روی همین سامانه بوده و اعلام نظر پیرامون سوالات و کلید از طریق ایمیل **modir@isfedu.ir** امکان‌پذیر می‌باشد.

شماره داوطلبی	
رمز کارنامه	

www.DarsYad.ir

www.DarsYad.ir

شانزدهمین دوره مسابقات علمی

دانش‌آموزان دوره اول متوسطه استان اصفهان

پایه هشتم

هرگونه پیشنهاد، انتقاد و یا نظری پیرامون سوالات و یا کلید ارائه شده برای این آزمون دارید، می‌توانید از طریق ایمیل modir@isfedu.ir با ما در میان بگذارید تا درصورت تایید طراحان سوال، در تصحیح و اعلام نتیجه اعمال گردد.

- اگر پاسخنامه متعلق به شما نیست، مسئول جلسه را مطلع نمایید.
- پاسخ صحیح را با مداد مشکی نرم پر رنگ مانند نمونه کاملاً سیاه نمایید
- در نگهداری از پاسخنامه، دقت کنید تا به هیچ عنوان تا و کثیف نشود.
- در هنگام پاک کردن، سعی کنید اثر مداد کاملاً برطرف شود.

غلط ✓ ⊗ ⊗ ⊗

صحیح

	الف	ب	ج	د
۱		●		
۲				●
۳	●			
۴		●		
۵		●		
۶	●			
۷			●	
۸				●
۹		●		
۱۰			●	
۱۱			●	
۱۲	●			
۱۳				●
۱۴	●			
۱۵			●	
۱۶				●
۱۷	●			
۱۸		●		
۱۹				●
۲۰	●			
۲۱		●		
۲۲		●		
۲۳	●			
۲۴				●
۲۵		●		
۲۶	●			
۲۷				●
۲۸		●		
۲۹		●		
۳۰			●	
۳۱				●
۳۲			●	
۳۳			●	
۳۴			●	
۳۵			●	
۳۶			●	
۳۷			●	
۳۸			●	
۳۹			●	
۴۰				●
۴۱			●	
۴۲				●
۴۳			●	
۴۴			●	
۴۵				●
۴۶				●
۴۷				●
۴۸	●			
۴۹			●	
۵۰				●
۵۱	●			
۵۲			●	
۵۳		●		
۵۴		●		
۵۵				●
۵۶			●	
۵۷				●
۵۸				●
۵۹				●
۶۰			●	
۶۱			●	
۶۲			●	
۶۳			●	
۶۴	●			
۶۵			●	
۶۶			●	
۶۷	●			
۶۸			●	
۶۹				●
۷۰			●	
۷۱			●	
۷۲				●
۷۳			●	
۷۴			●	
۷۵				●
۷۶		●		
۷۷			●	
۷۸			●	
۷۹				●
۸۰			●	
۸۱		●		
۸۲	●			
۸۳			●	
۸۴			●	
۸۵				●
۸۶		●		
۸۷	●			
۸۸		●		
۸۹		●		
۹۰	●			
۹۱				
۹۲				
۹۳			●	
۹۴				●
۹۵			●	
۹۶			●	
۹۷				●
۹۸			●	
۹۹			●	
۱۰۰				●

www.didepardaz.ir دیدپرداز

www.Darsyad.ir